11- Aínda somos un pouco grecorromanos. A Antigüidade clásica:

ARTE GREGA:

ARQUITECTURA:

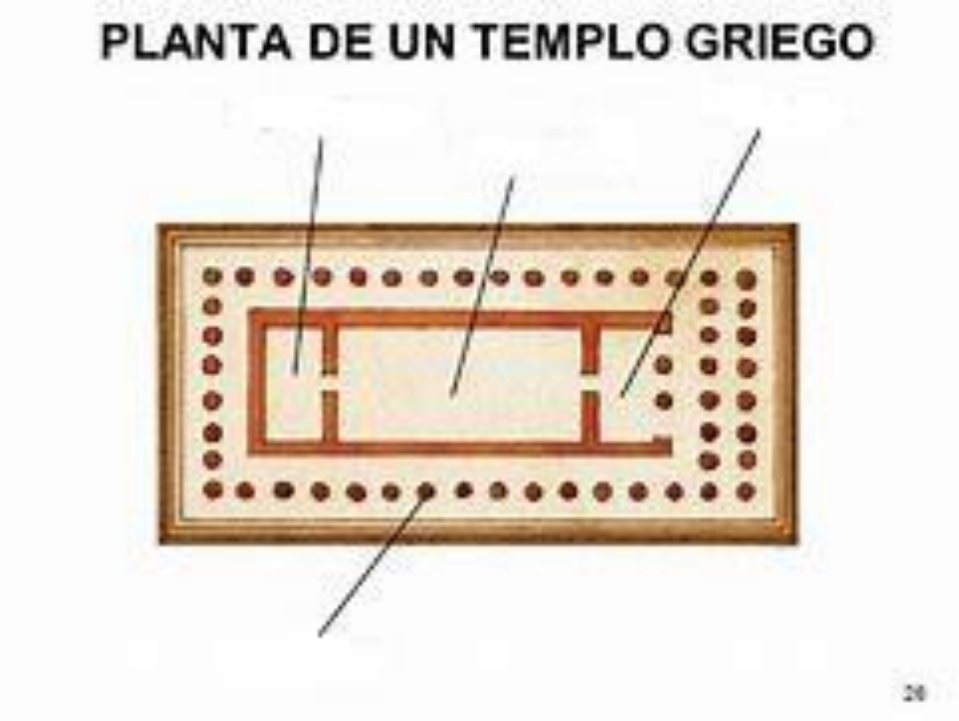

Indica onde están: pronaos, naos/*cella*, opistodomo e columna

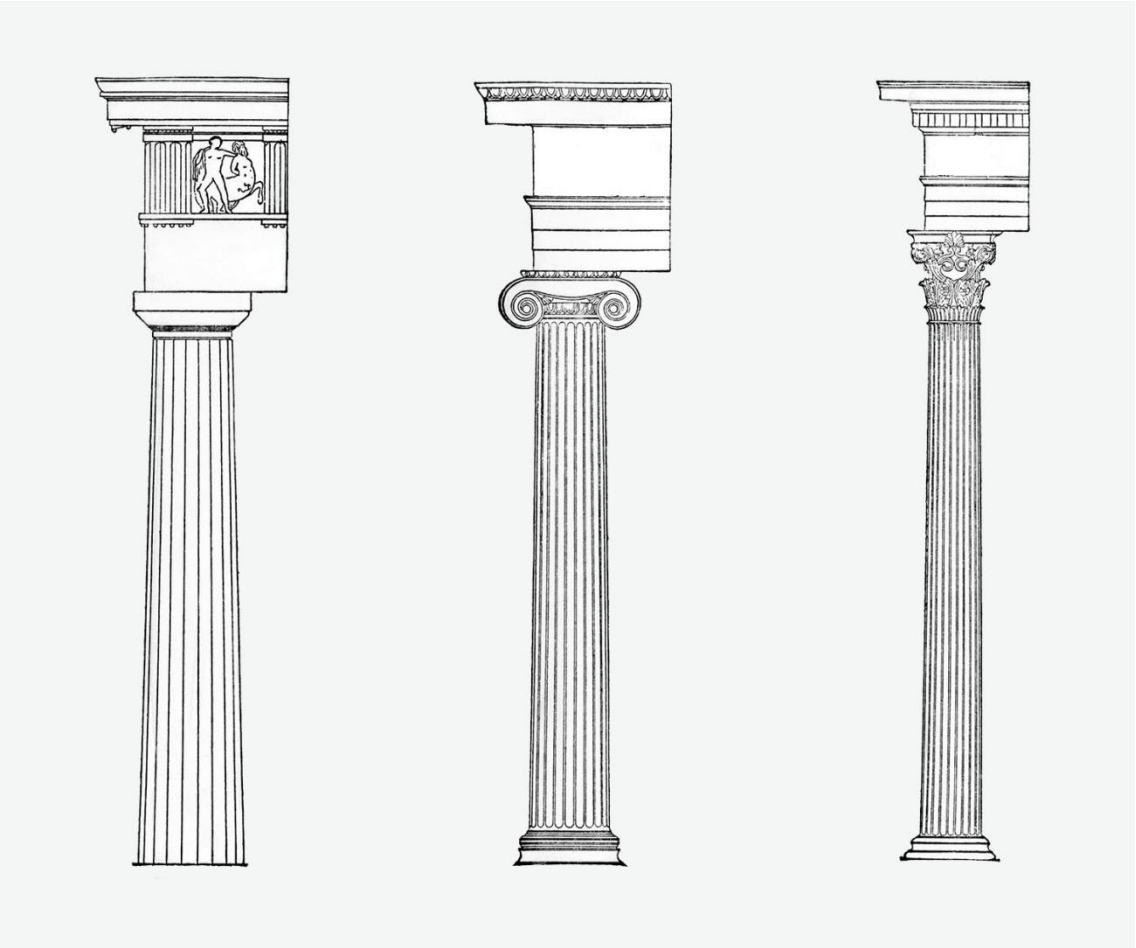

Ordes arquitectónicas: Indica cal delas é da orde dórica, xónica ou corintia, resaltando os seus elementos que as caracterizan.

ESCULTURA:

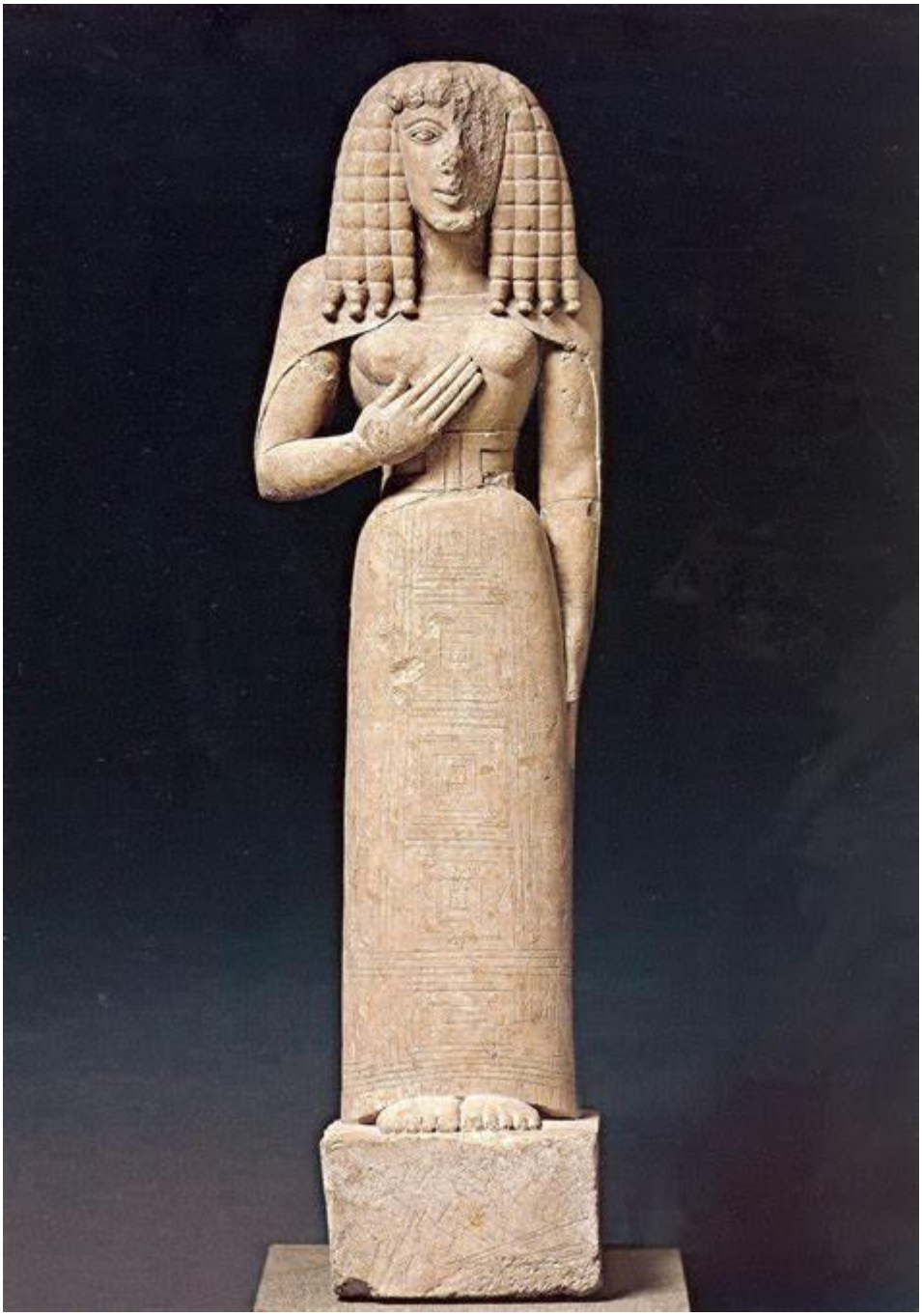

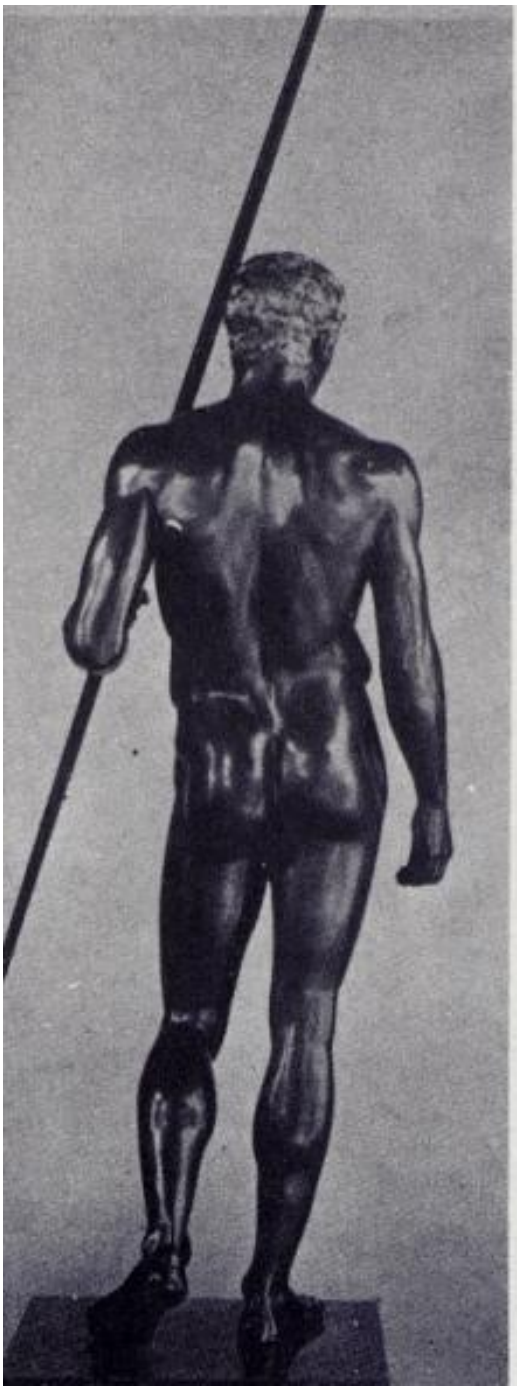

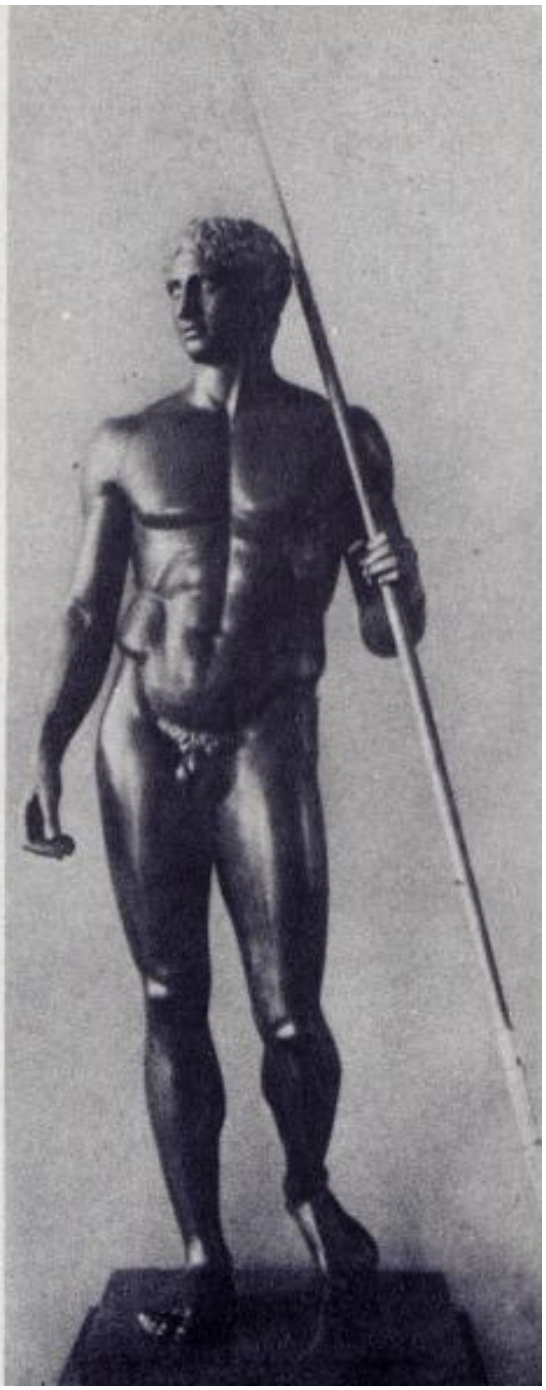

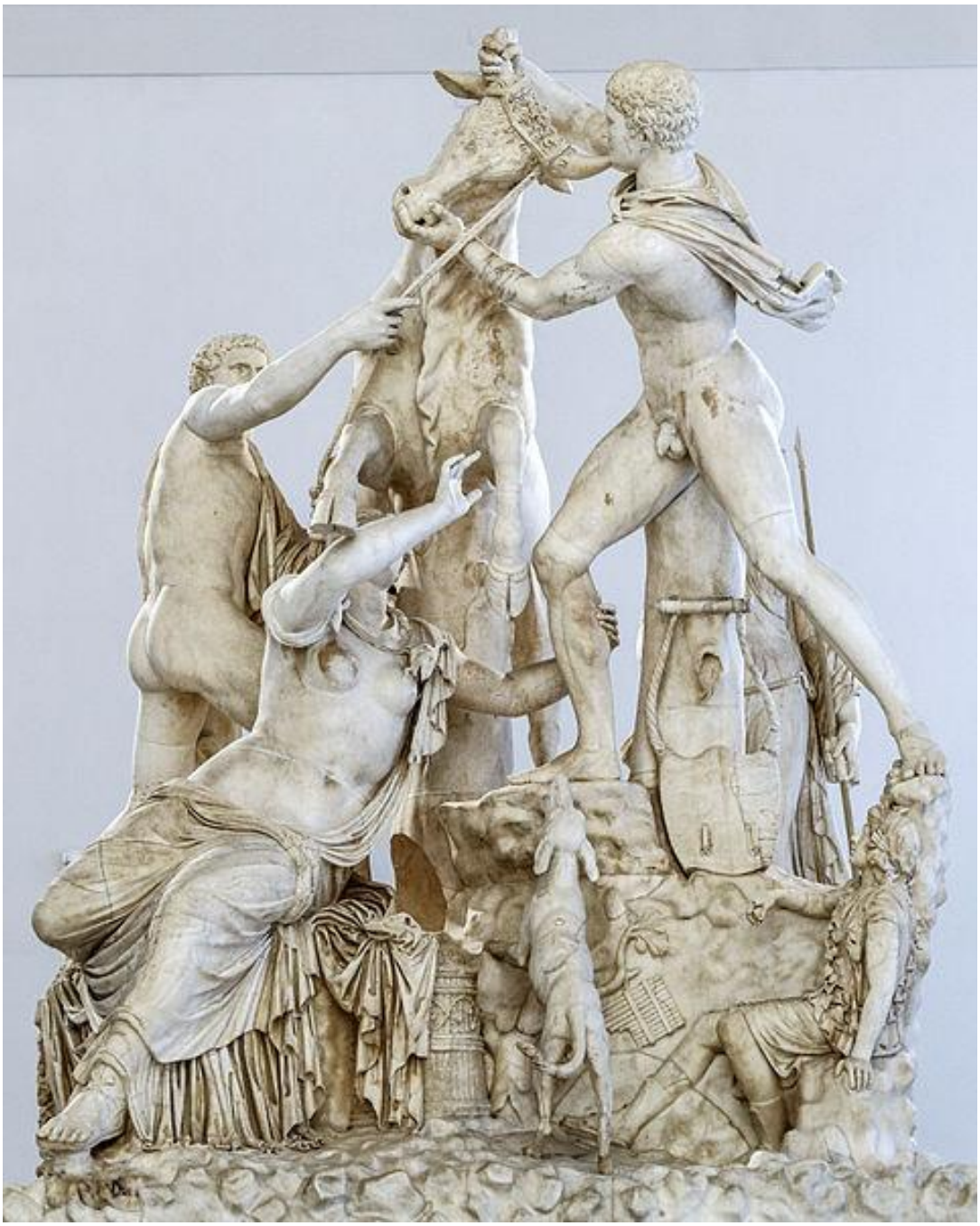

Nas tres seguintes imaxes de esculturas indica a que época pertencen e porque, resaltando as súas características.

EDIFICIOS ROMANOS (na seguinte páxina):

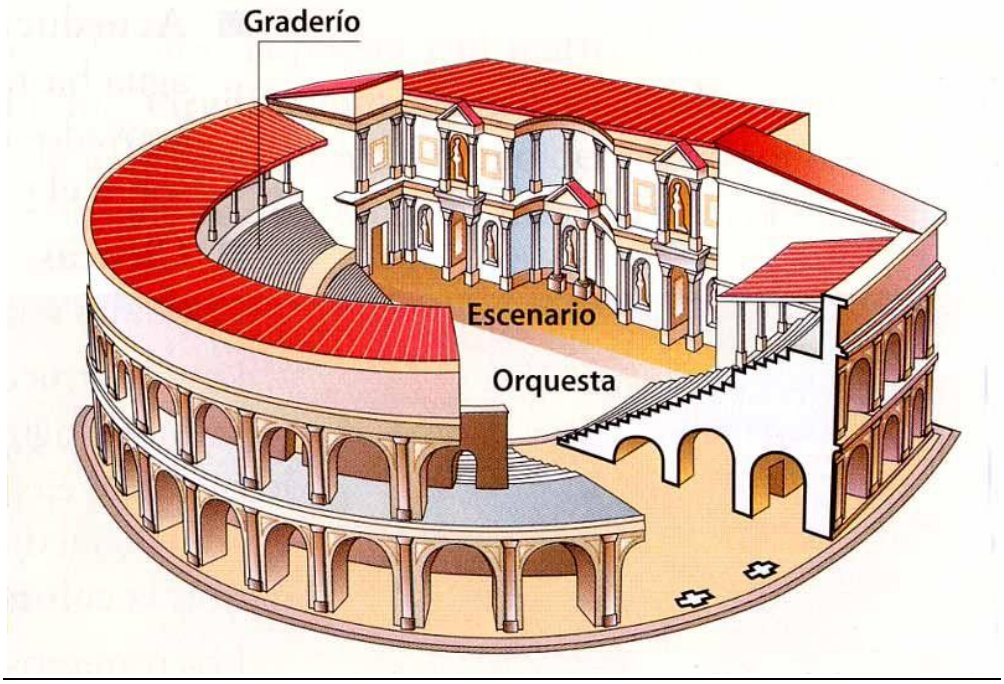

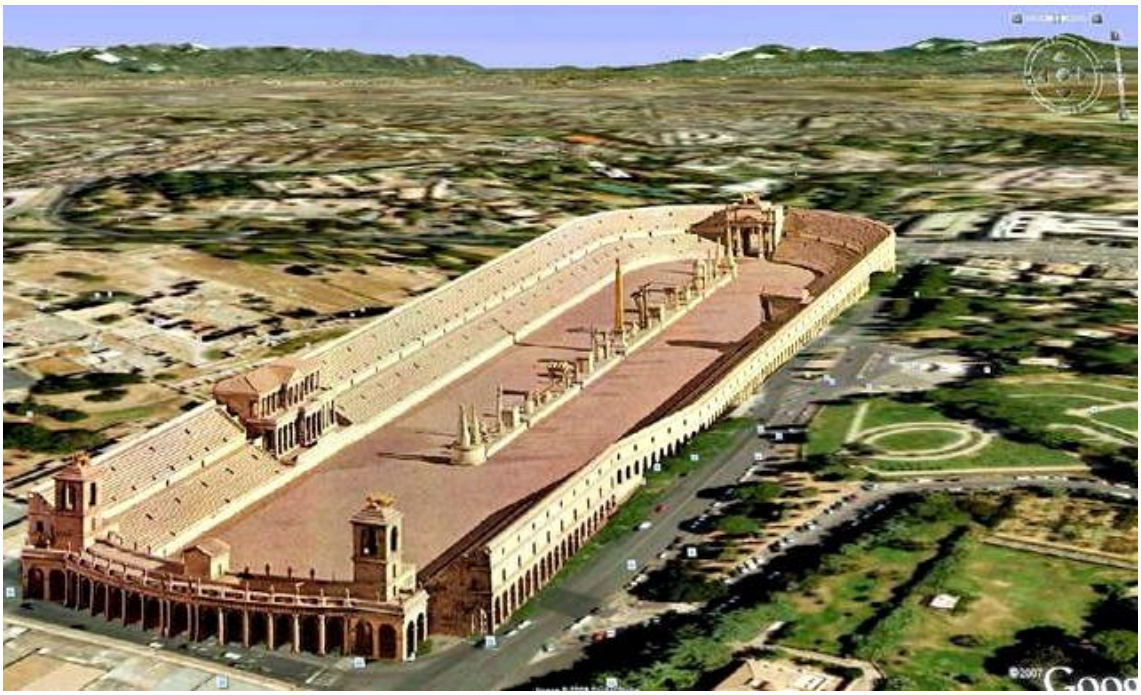

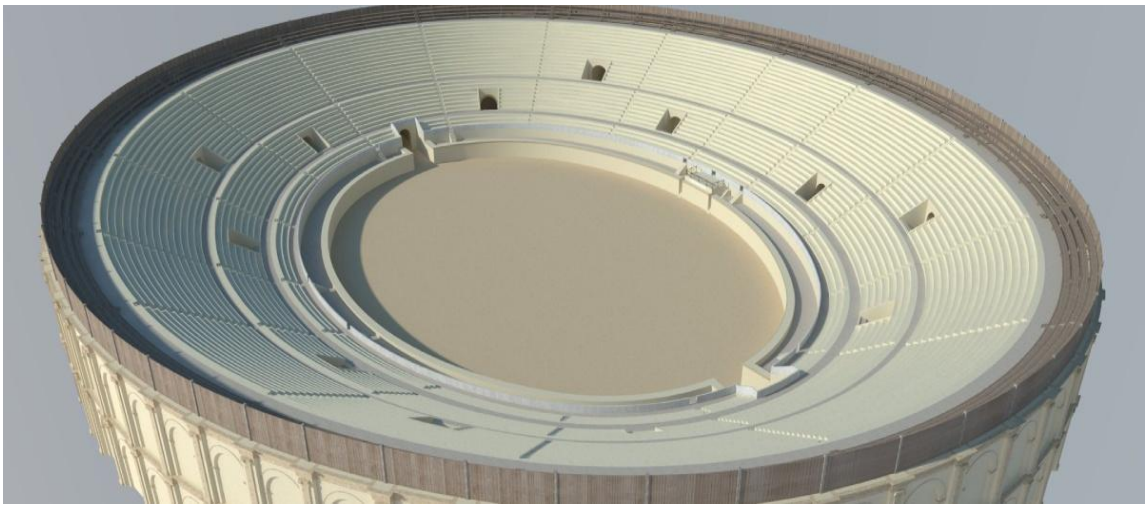

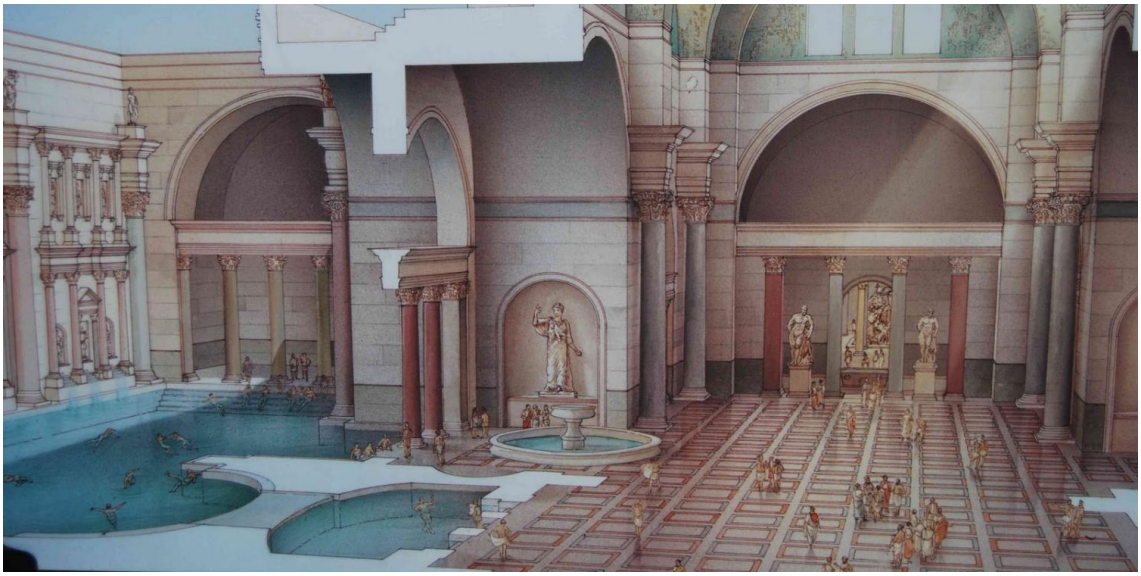

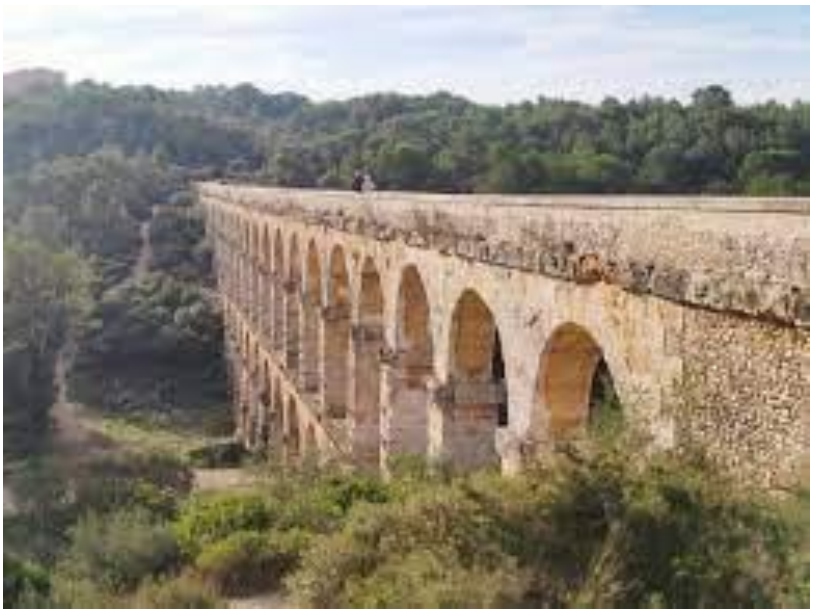

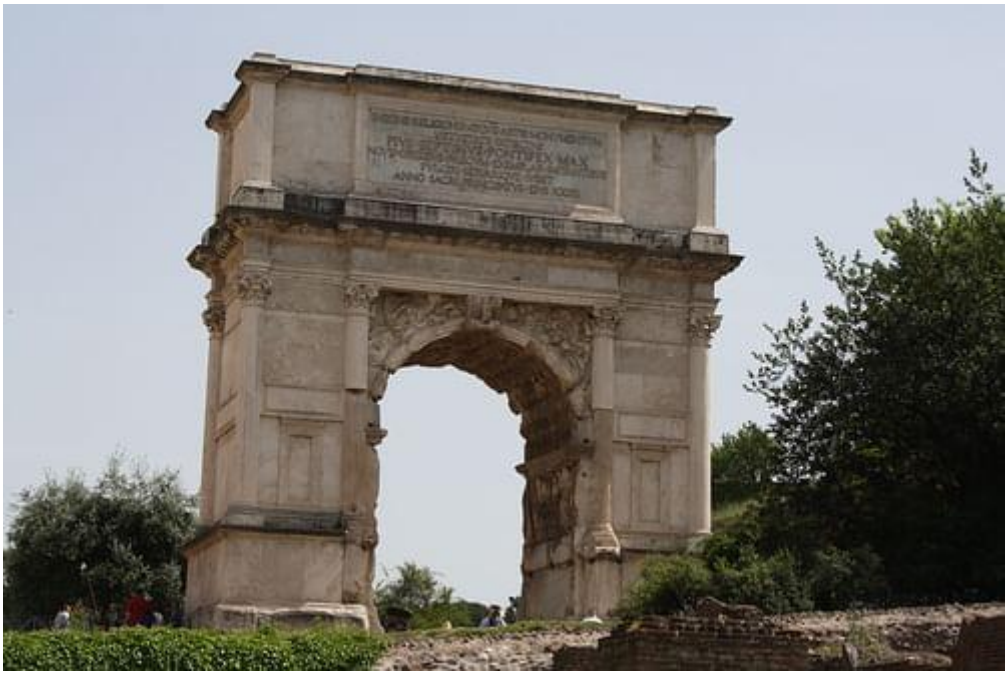

Indica como se chamaban e que función tiñan os seguintes edificios na arquitectura romana:

Graderío
Escenario
Orquesta

12- Como os romanos transformaron a Península Ibérica. Hispania Romana:

MAPA DA ANTIGA HISPANIA, PRERROMANA E ROMANA:

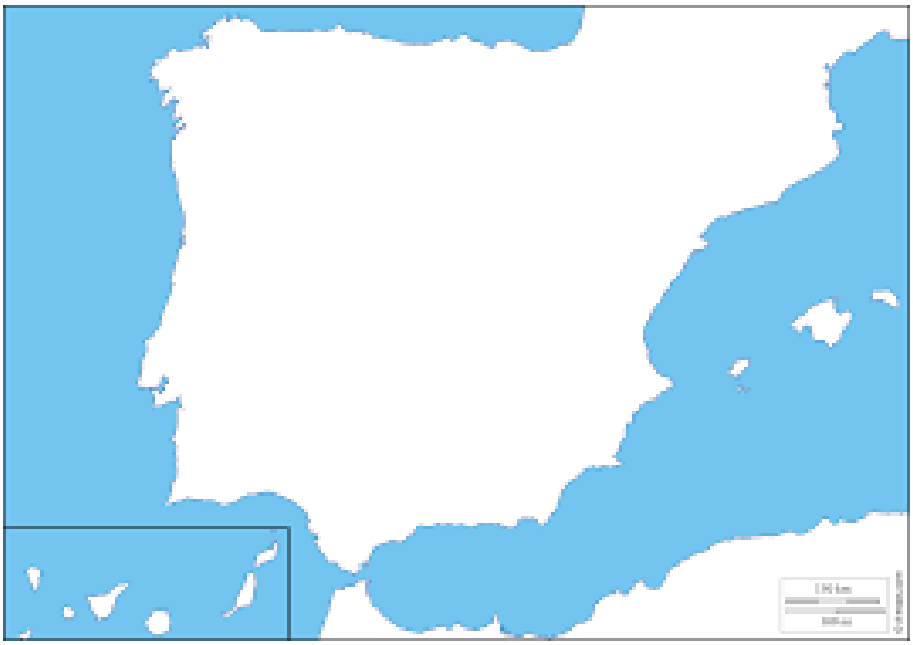

Indica nestes mapas en branco os seguintes elementos:

A) Neste mapa en branco da península Ibérica podo preguntar:

1) Territorios que dominaban os pobos prerromanos na Península (celtas/celtíberos e iberos).

2) O territorio que dominaba a cultura de Tartessos e que situara unha colonia fenicia, unha grega e unha cartaxinesa (co seu nome).

3) As zonas que foi conquistando Roma ao longo da súa expansión na Península (as tres ou catro fases).

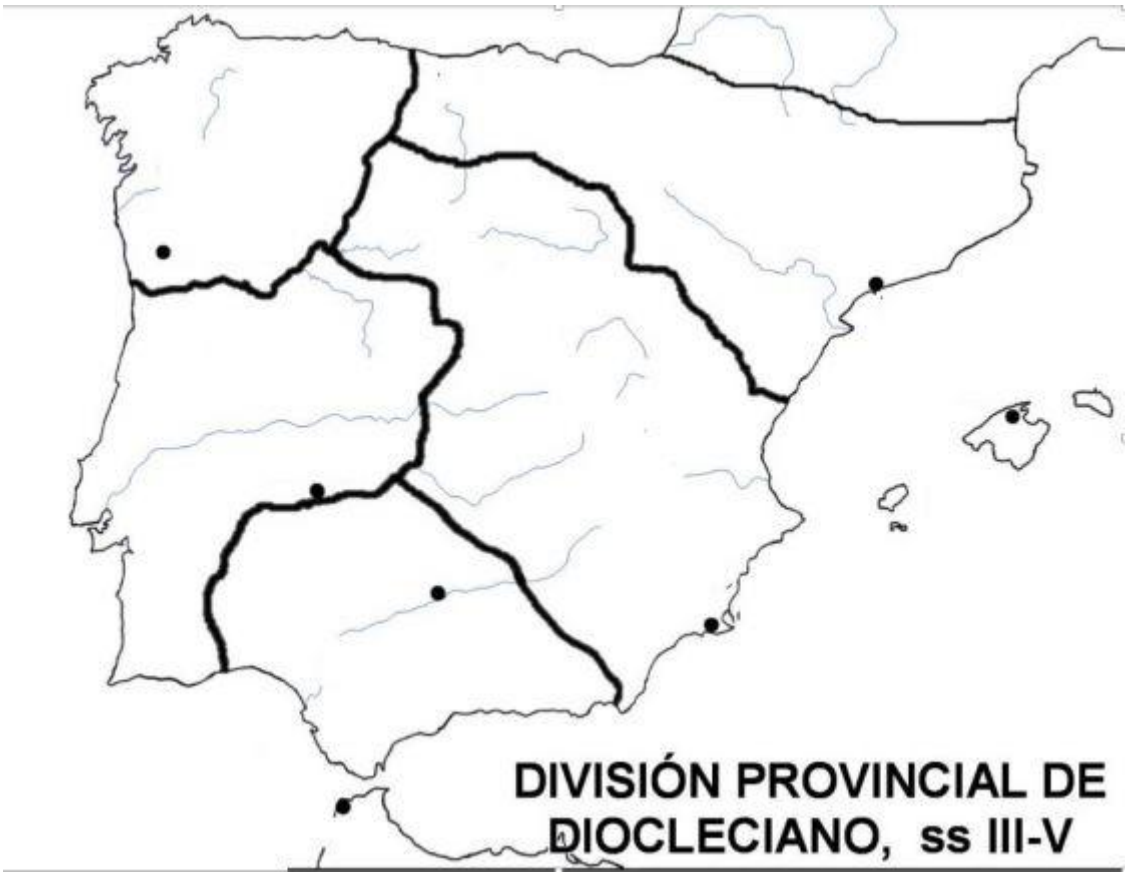

B) Indica o nome das provincias romanas de Hispania: