GEOMETRÍA

1- Completa el nombre de las siguientes figuras, fíjate que solamente faltan las vocales.

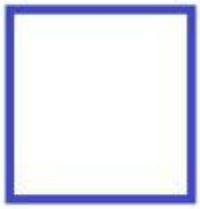

C_ _ DR_D_

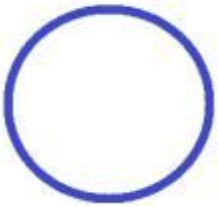

C_RC_L_

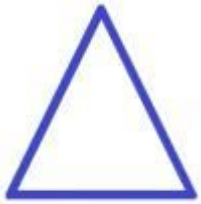

TR_ _NG_ L_

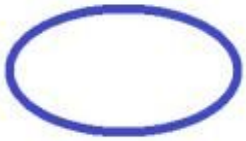

_ V _ L _

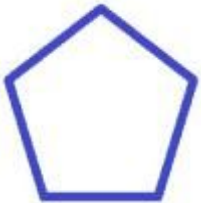

P_ NT_ G_ N_

2- En la actividad 1 faltan dos figuras que también conoces, serías capaz de dibujarlas.

RECTÁNGULO ROMBO

3-

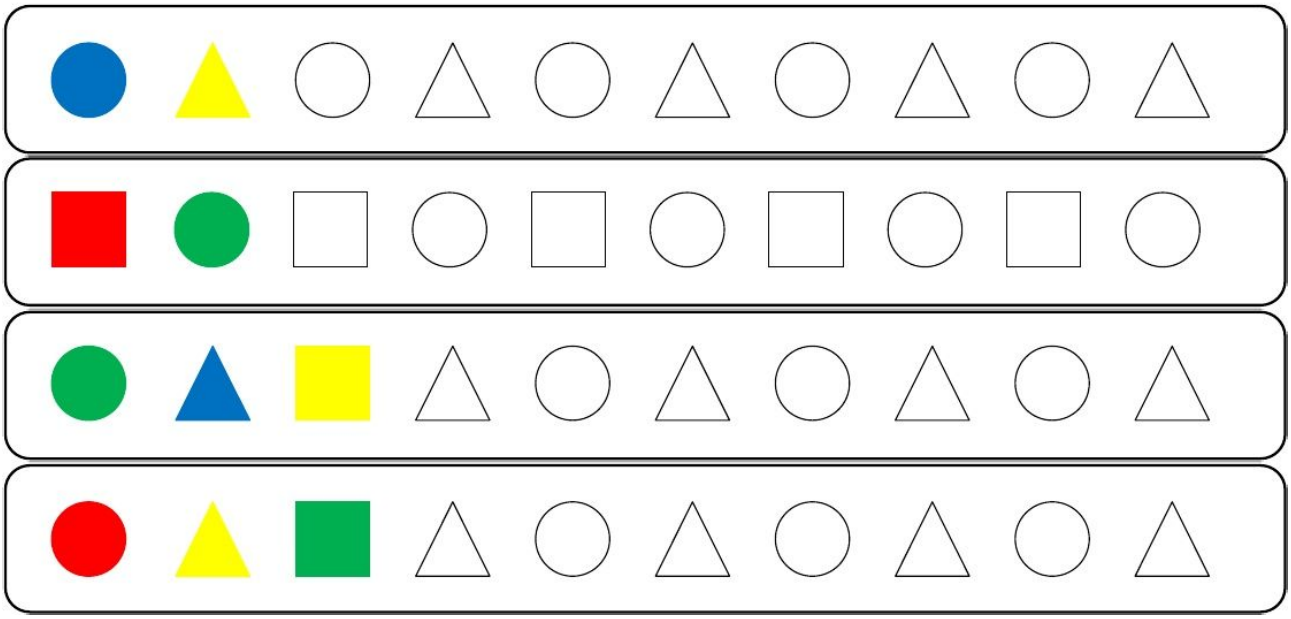

Fíjate bien y sigue estas series:

Las figuras que aparecen son:

- C_____
- C_____
- T_____

4-

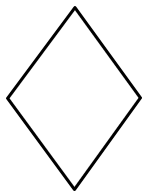

Crea tú una serie con ROMBOS.

5-

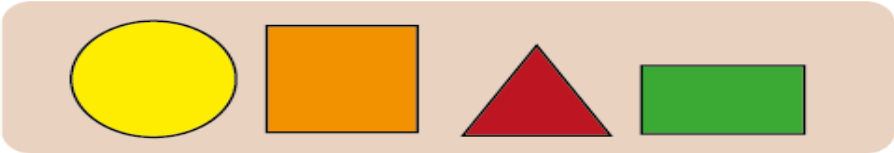

a) Completa:

- La figura amarilla es un _____ .
- La figura naranja es un _____ .
- La figura _____ es un rectángulo.
- La figura _____ es un triángulo.

b)

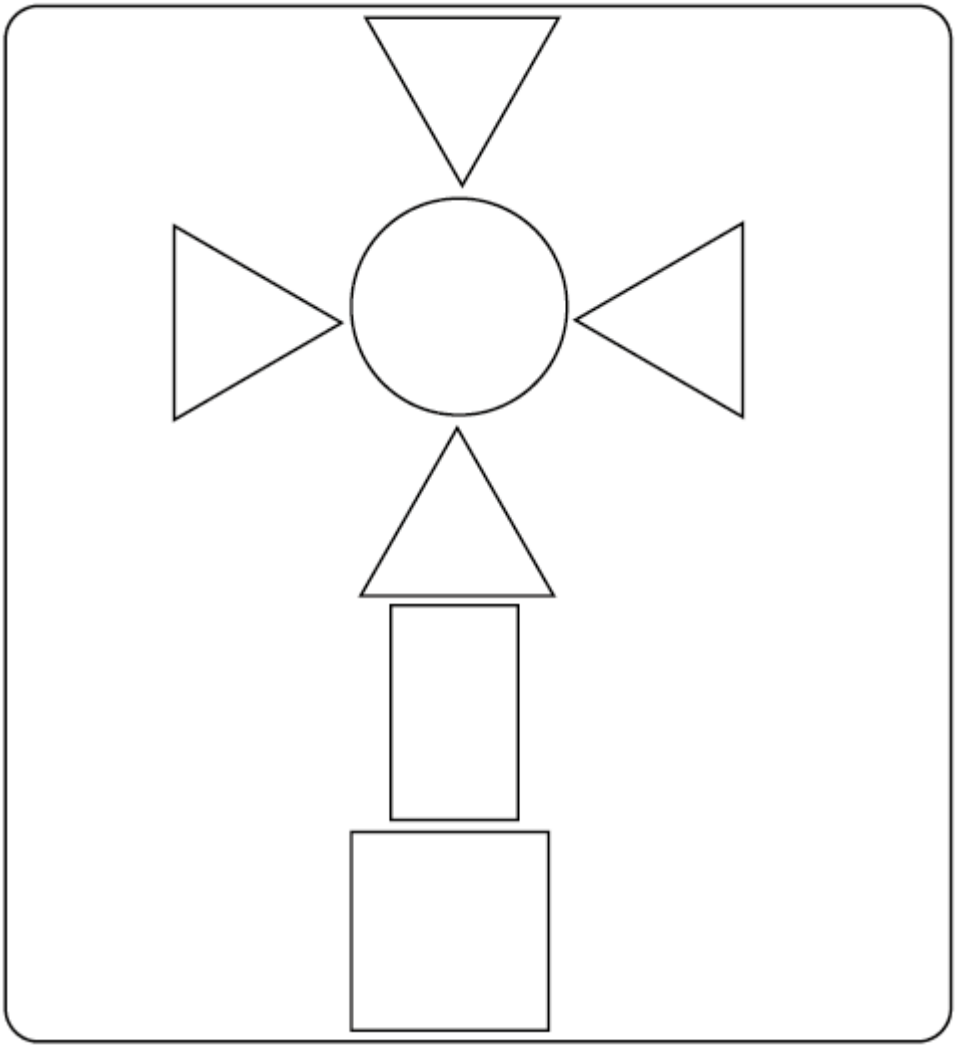

colorea según la clave

c) Haz tu propia creación usando la clave anterior.

6-

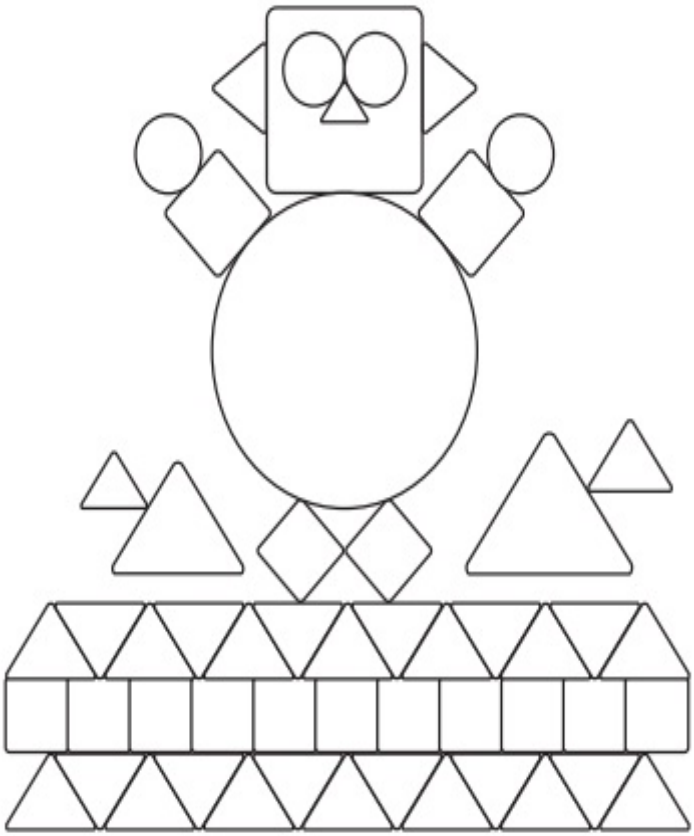

El robot

a. Cuántas figuras hay de cada clase?

-Círculos: ___

-Cuadrados: ___

-Triángulos: ___

b.

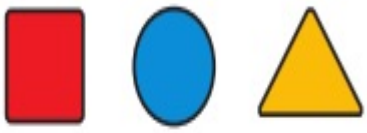

Colorea según la clave.

7-

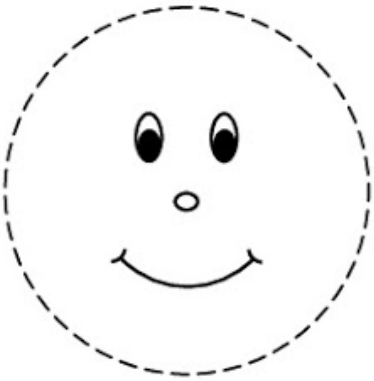

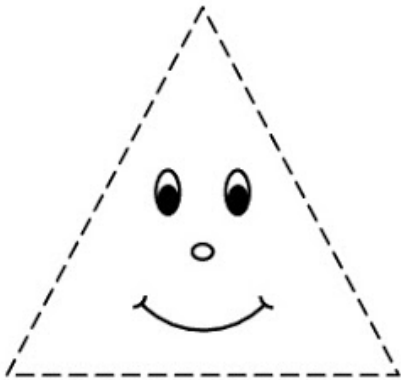

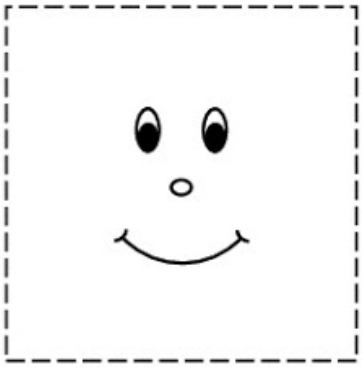

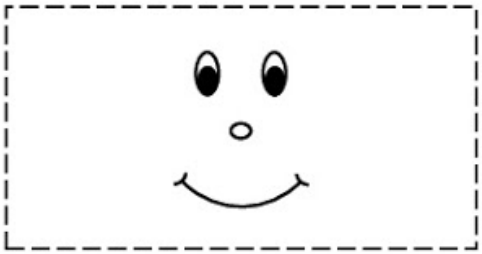

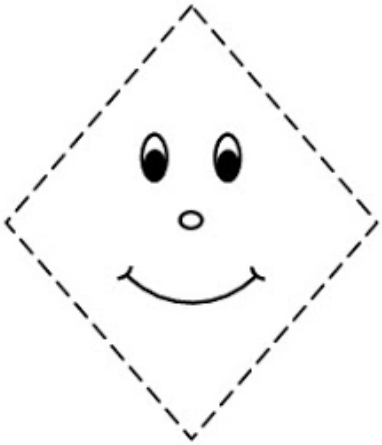

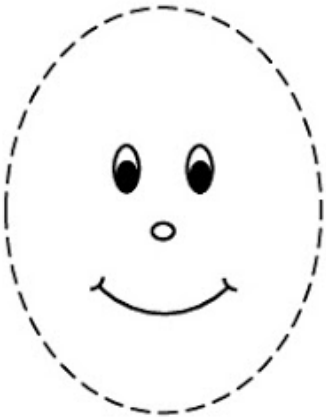

Repasa, colorea y escribe el nombre.

8-

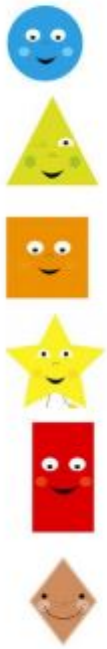

Encuentra en esta sopa de letras el nombre de las figuras.

X	M	A	L	L	E	R	T	S	E
T	R	I	Á	N	G	U	L	O	V
L	F	R	S	K	X	H	O	N	B
O	K	E	V	T	A	I	K	O	E
X	A	O	D	A	R	D	A	U	C
R	R	B	H	T	D	J	P	I	Q
R	E	C	T	Á	N	G	U	L	O
N	K	R	O	M	B	O	H	X	O
O	R	D	Y	D	N	B	V	Q	O
Q	O	L	U	C	R	Í	C	B	O

9- Lee y después dibuja.

Don círculo,

Don círculo,

salió a pasear,

como era redondo

se puso a rodar.

10-

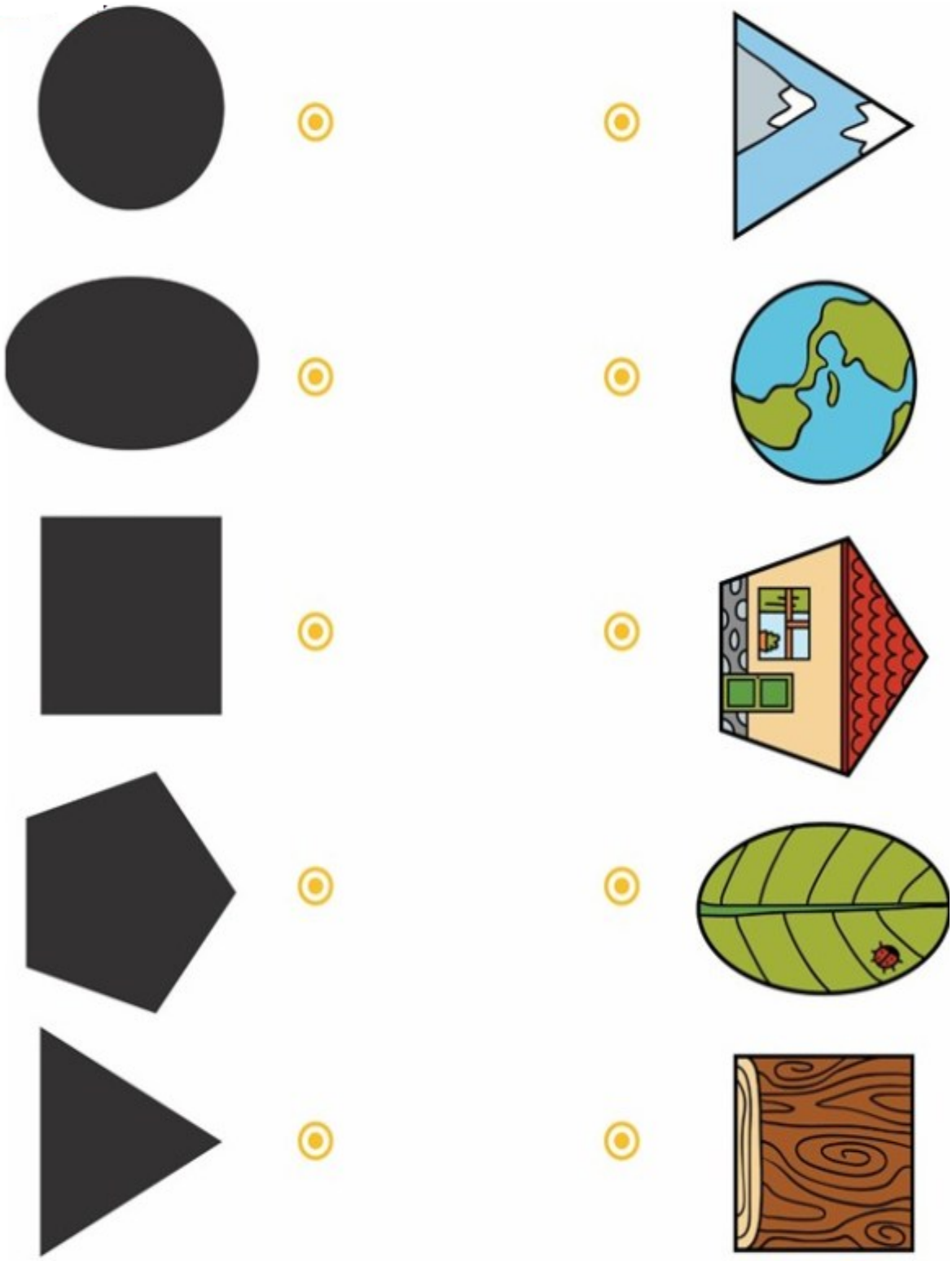

Une las figuras con su sombra.

BUEN

TRABAJO

CHIC@S

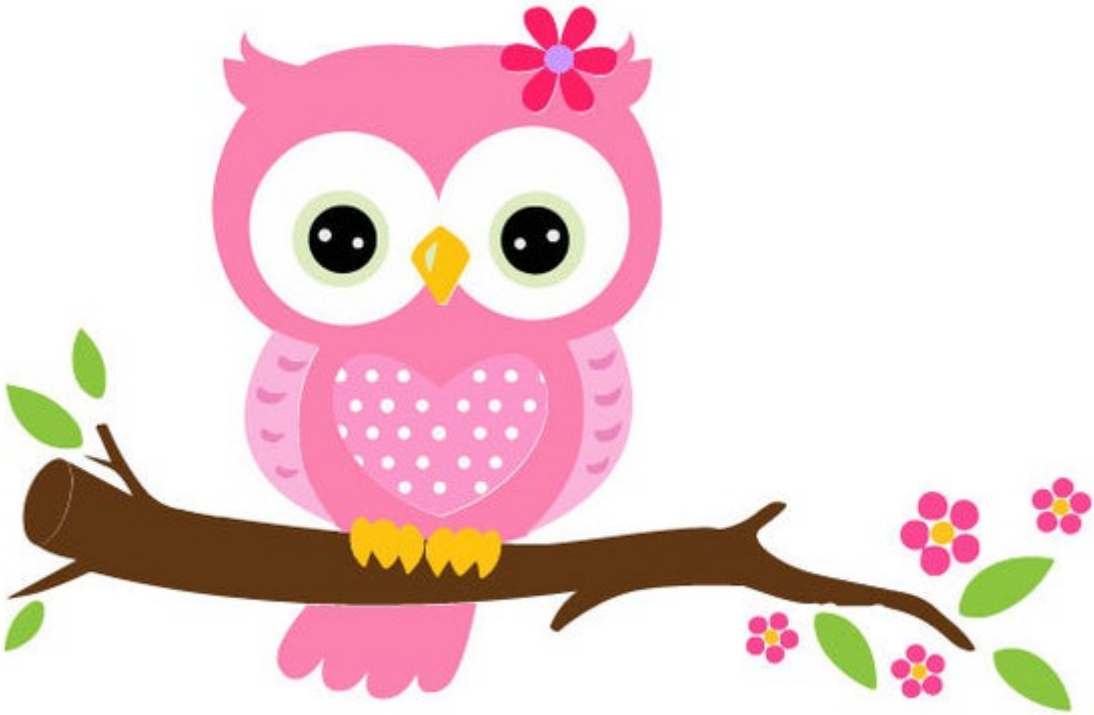