1

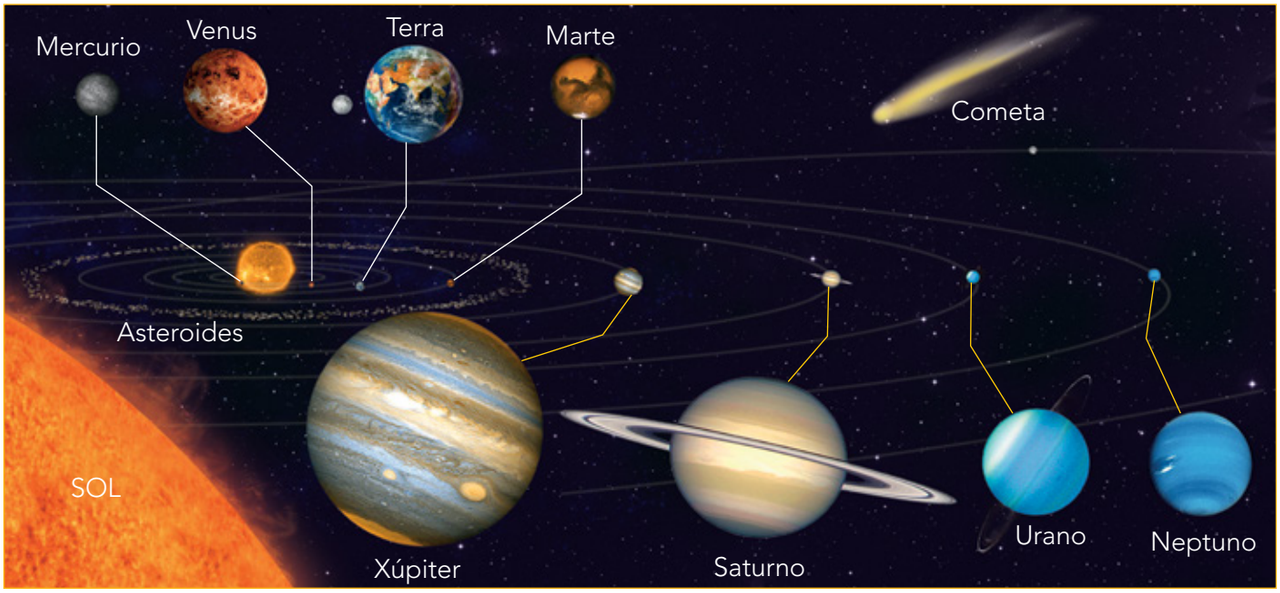

Escribe todo o que saibas sobre o sistema solar, os seus planetas e a Terra en particular.

.....

.....

.....

.....

.....

.....

.....

.....

2 Completa «Corpo sólido celeste que xira ao redor dunha estrela e reflicte a luz que lle chega dela».

	L				T	

© Grupo Anaya, S. A. Material fotocopiable autorizado.

3 Debuxa o sistema solar como ti cres que é e ponlle os nomes aos planetas:

4

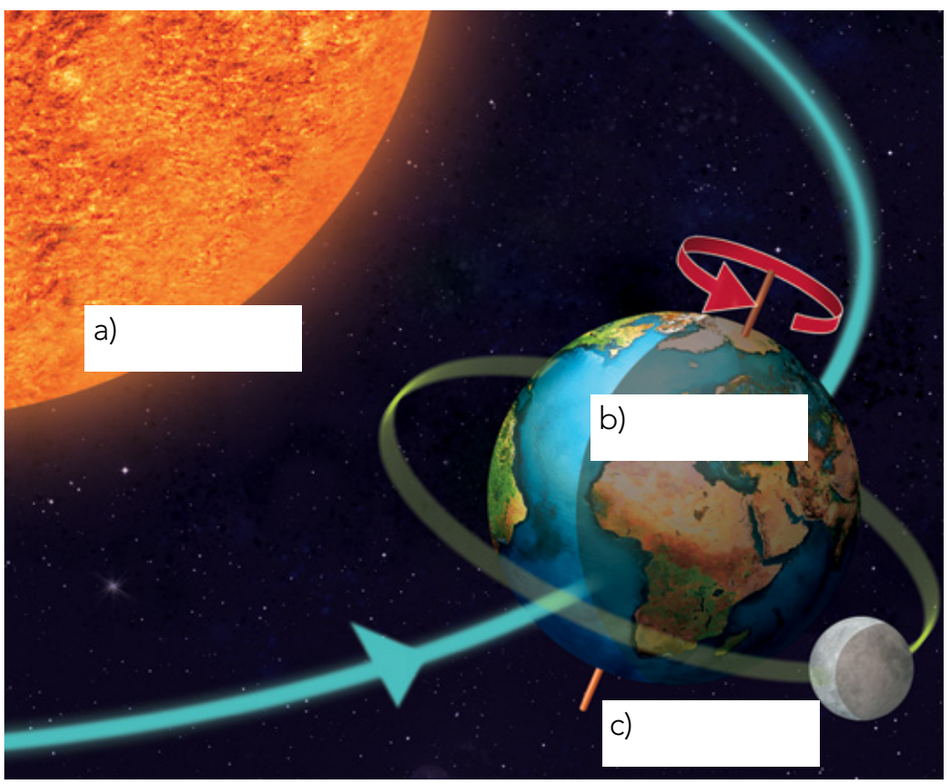

Observa as imaxes e indica que astros son cada un deles.

5 Completa: «Cada unha das dúas metades en que o ecuador divide a Terra».

H					F				

© Grupo Anaya, S. A. Material fotocopiable autorizado.

6

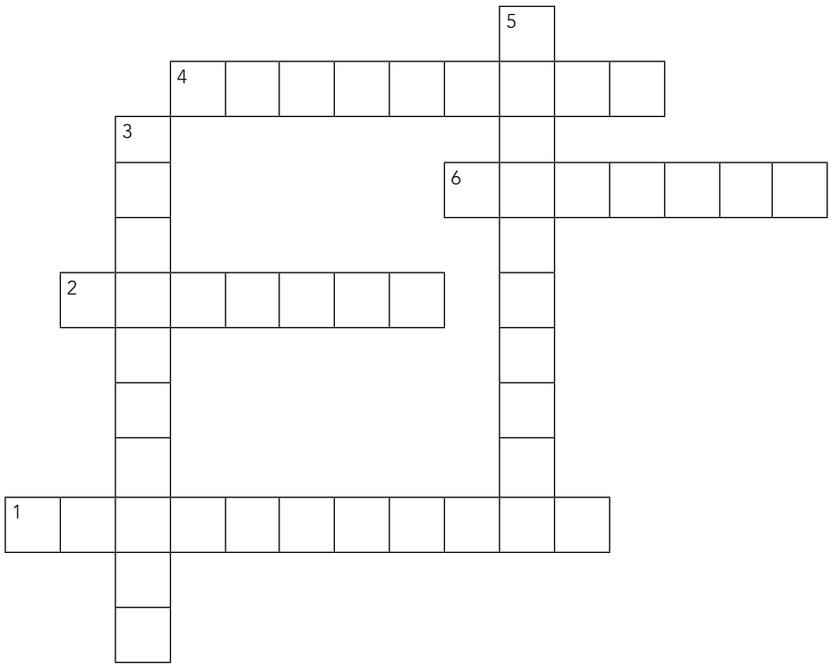

Completa o encrucillado coas seguintes palabras:

CALENDARIO
HEMISFERIO
PRIMAVERA
BISESTO
NEPTUNO
TRANSLACIÓN

7

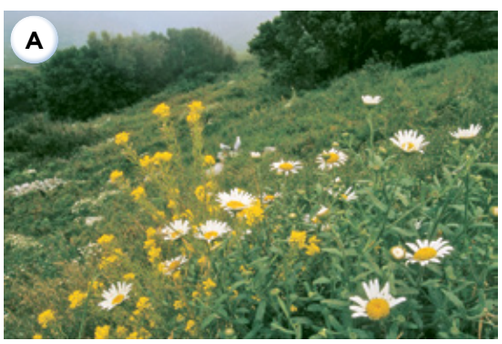

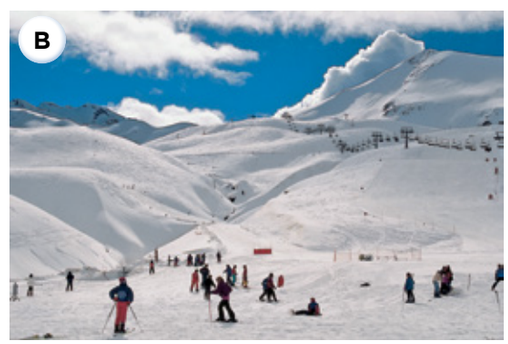

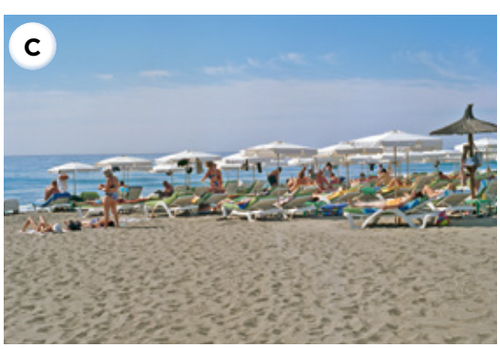

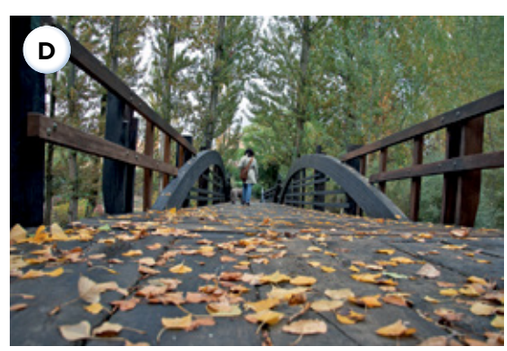

Relaciona cada imaxe coa súa estación.

- Outono
- Verán
- Inverno
- Primavera

© Grupo Anaya, S. A. Material fotocopiable autorizado.

8 Colorea as imaxes e indica que estación do ano representan en cada hemisferio.

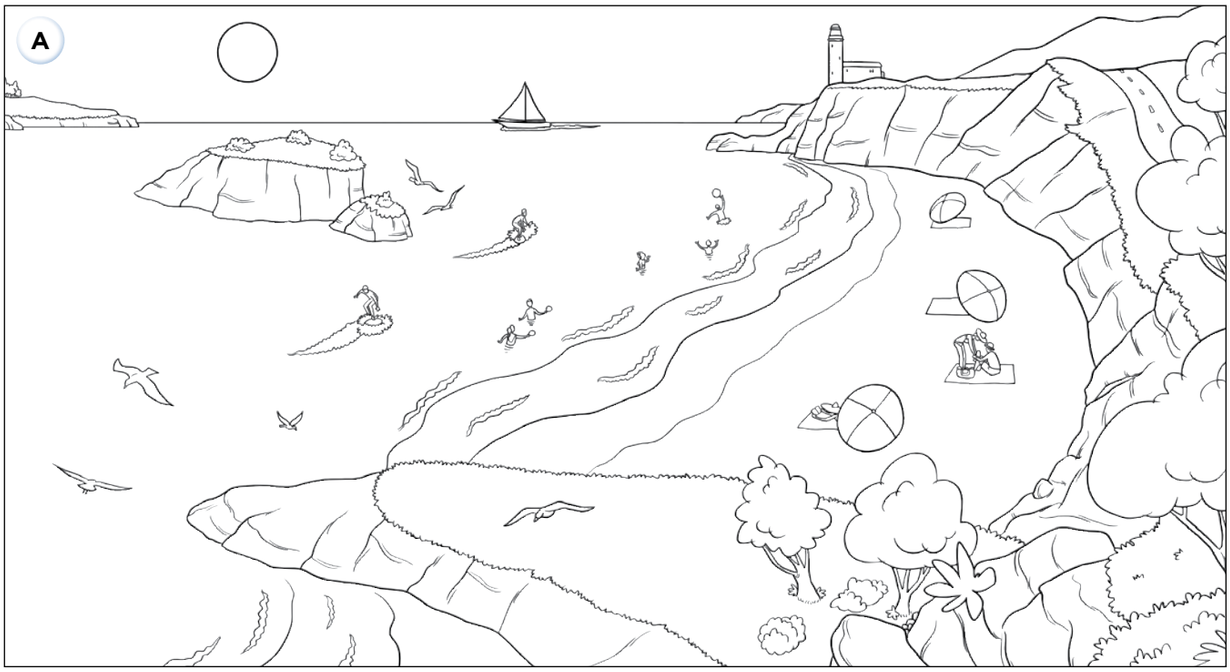

3 xaneiro. Hemisferio.....

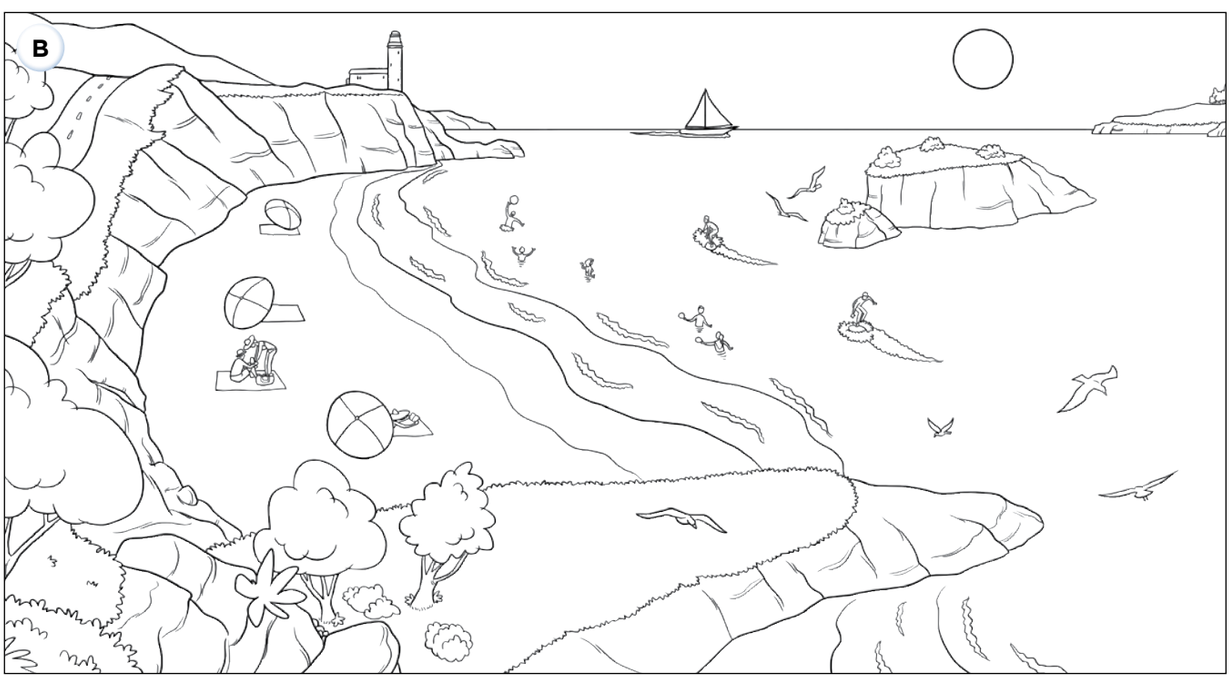

3 agosto. Hemisferio.....

9 Completa: «Ano que contén 366 días».

B					T	

© Grupo Anaya, S. A. Material fotocopiable autorizado.