3 Debuxa o sistema solar como ti cres que é e ponlle os nomes aos planetas:

4

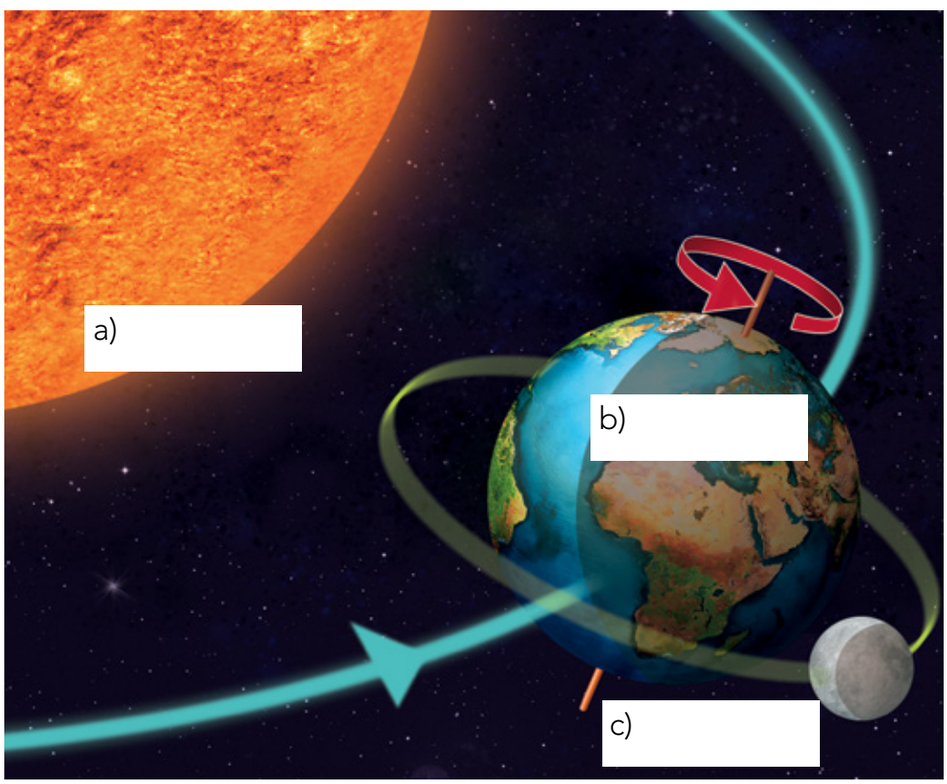

Observa as imaxes e indica que astros son cada un deles.

5 Completa: «Cada unha das dúas metades en que o ecuador divide a Terra».

H					F				

© Grupo Anaya, S. A. Material fotocopiable autorizado.

6

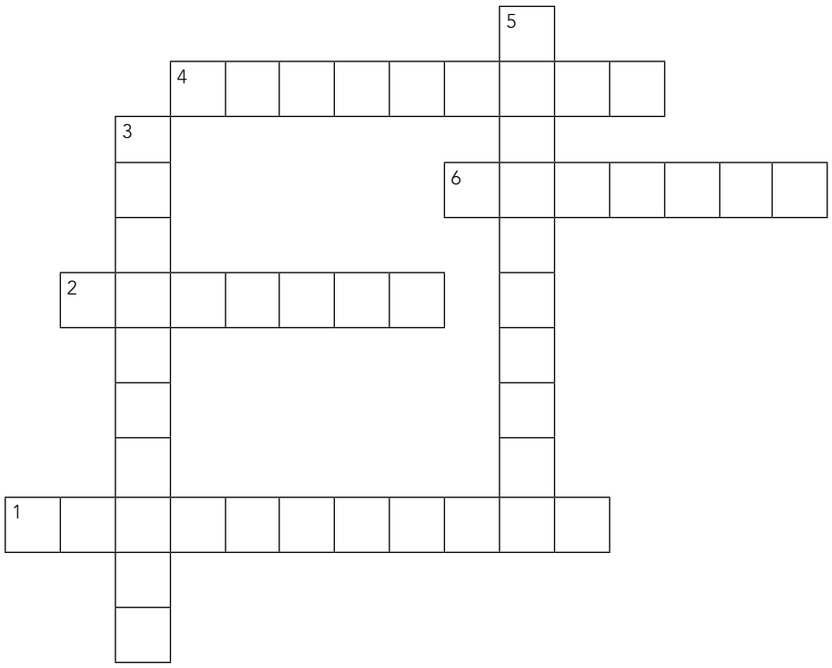

Completa o encrucillado coas seguintes palabras:

CALENDARIO
HEMISFERIO
PRIMAVERA
BISESTO
NEPTUNO
TRANSLACIÓN

7

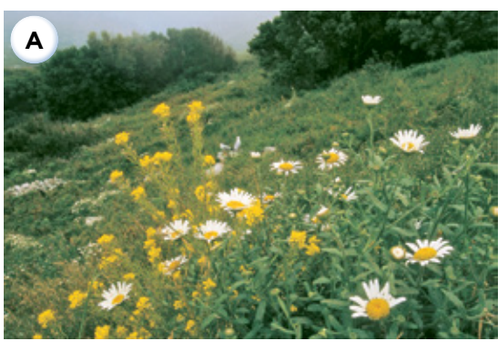

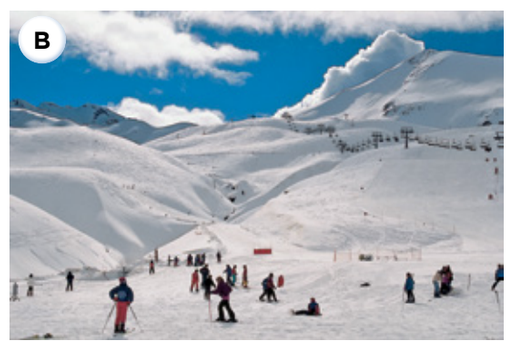

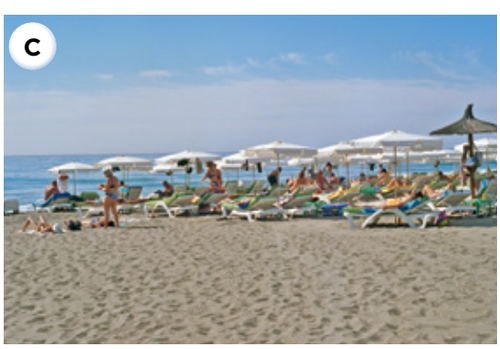

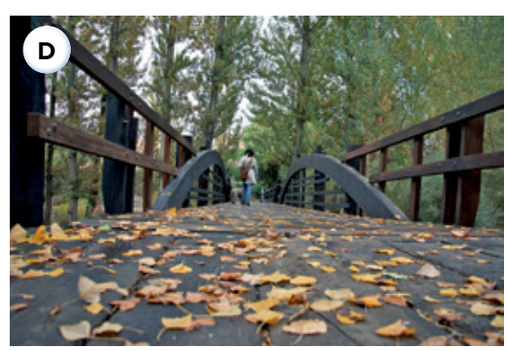

Relaciona cada imaxe coa súa estación.

- Outono
- Verán
- Inverno
- Primavera

© Grupo Anaya, S. A. Material fotocopiable autorizado.