PROBLEMA

MATEO TEN NA NEVEIRA 9 XEADOS. ESTA SEMANA COMEU 3.

CANTOS LLE QUEDAN?

DATOS:

9 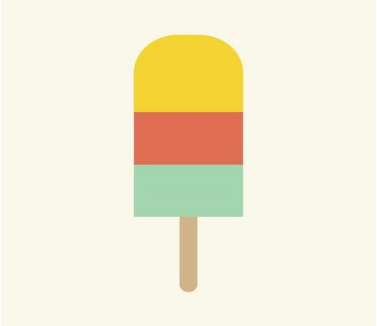 3 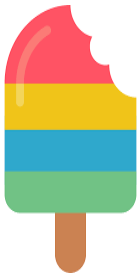

OPERACIÓNS:

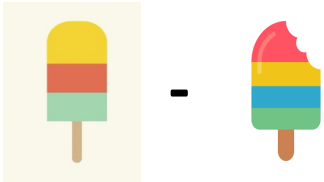 -

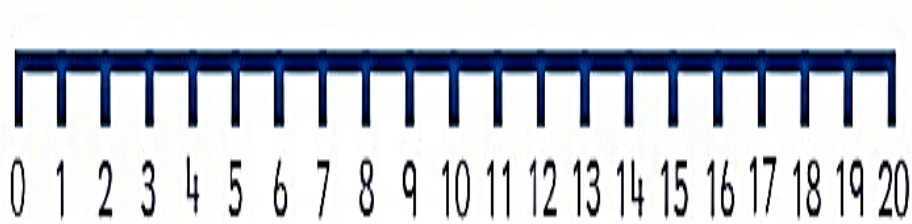

SOLUCIÓN:

A MATEO QUÉDANLLE _____ XEADOS.

PROBLEMA

NUNHA PISCINA HAI 15 NENOS E SAEN 4. CANTOS NENOS QUEDAN NA PISCINA?

DATOS:

15 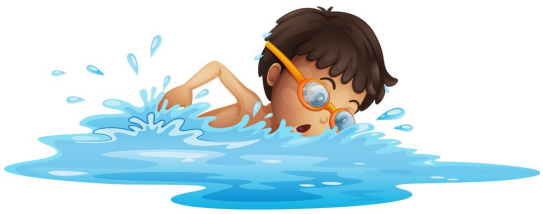 4 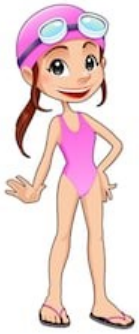

OPERACIÓNS:

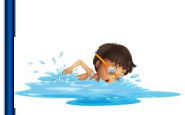 - 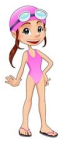

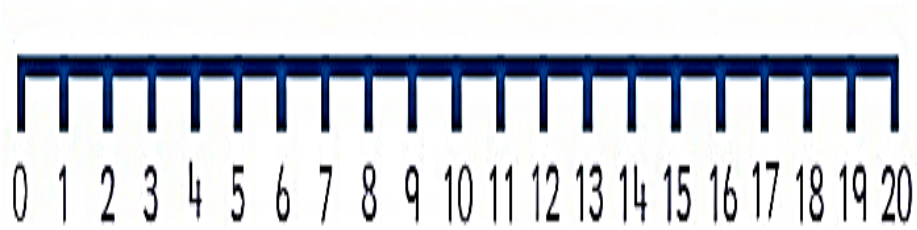

SOLUCIÓN:

NA PISCINA QUEDARON _____ NENOS.

PROBLEMA

FRANCISCO MERCOU 16 LARANXAS E USOU 3 PARA FACER UN ZUME. CANTAS LARANXAS LLE QUEDAN? AGORA?

DATOS:

16 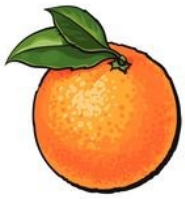

3 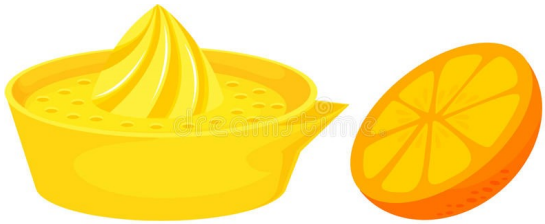

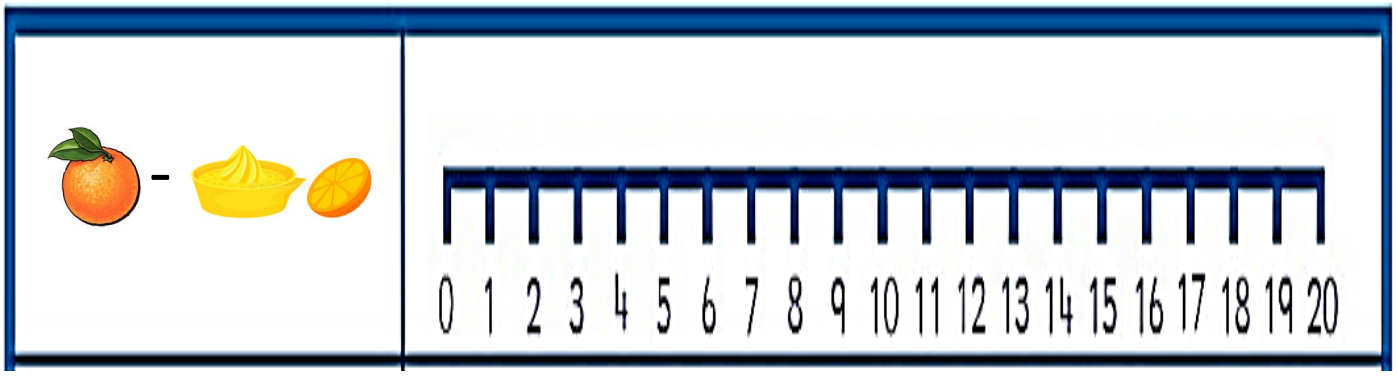

OPERACIÓNS:

SOLUCIÓN:

A FRANCISCO QUÉDANLLE ☐ LARANXAS.

PROBLEMA

IVÁN TIÑA 17 EUROS E GASTOU 6. CANTOS EUROS LLE QUEDAN?

DATOS:

17 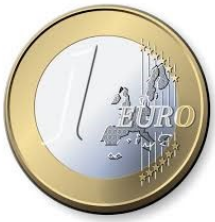 6 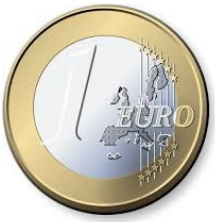

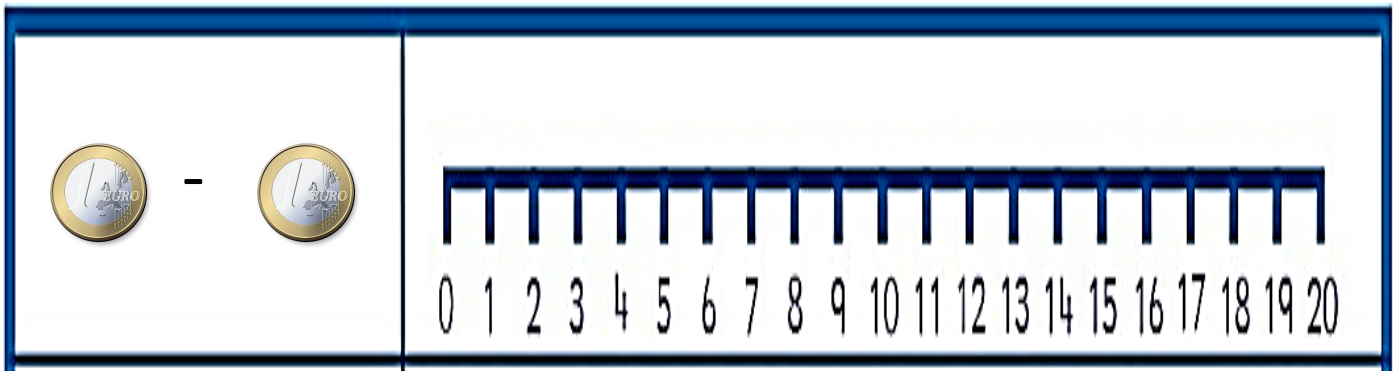

OPERACIÓNS:

SOLUCIÓN:

A IVÁN QUÉDANLLE _____ EUROS.

PROBLEMA

NUNHA MACEIRA HABÍA 12 MAZÁS E CAERON 7. CANTAS MAZÁS QUEDARON NA MACEIRA?

DATOS:

12 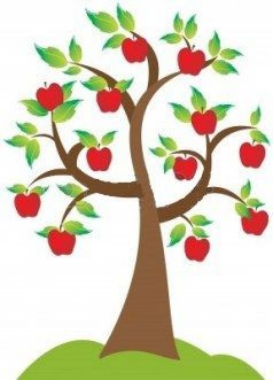 7 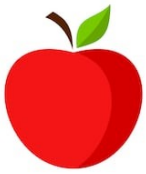

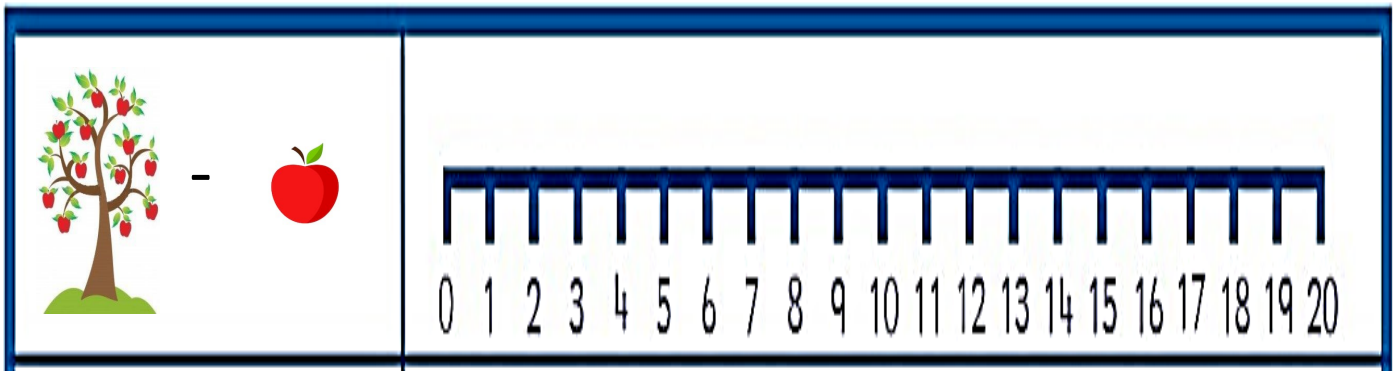

OPERACIÓNS:

SOLUCIÓN:

NA MACEIRA QUEDARON _____ MAZÁS.